





Nome: \_\_\_\_\_

Data: \_\_\_/\_\_\_/\_\_\_

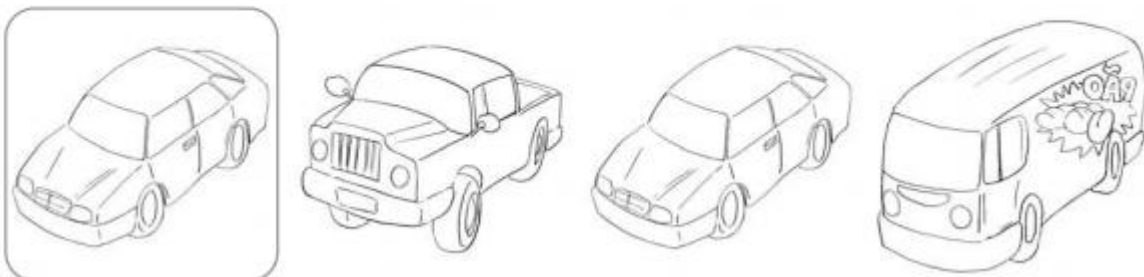
1. Pinta de verde os balões que estão na mão direita da criança e de vermelho os que estão na mão esquerda.




2. Assinala com X a figura diferente do modelo.



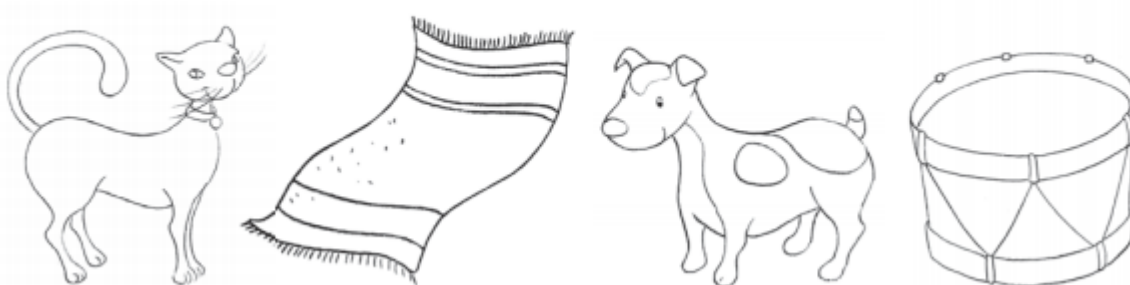
3. Pinta a figura igual ao modelo.




4. Pinta o animal que vai à frente.




5. Pinta o objecto que está entre o gato e o cão.




6. Pinta o cão que está mais longe da criança.





7. Observa as figuras e assinala com **X** as respostas certas.

O  está dentro da caixa?


Sim   
 Não


A  está fora da caixa?

Sim   
 Não

Os   estão dentro da caixa?


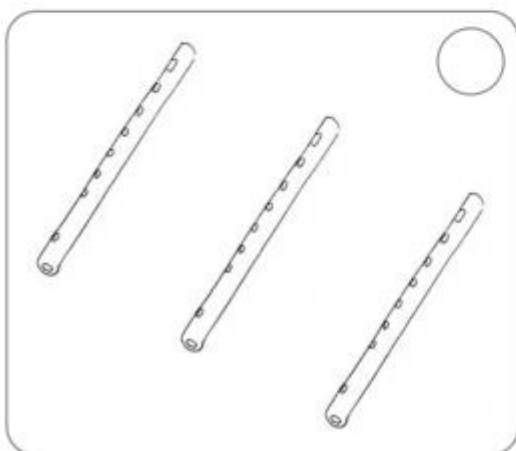

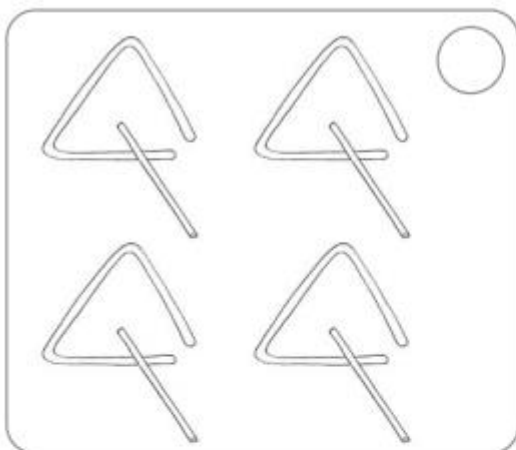
Sim   
 Não




O  está fora da caixa?

Sim   
 Não

8. Pinta o  (círculo) do grupo que tem mais elementos.




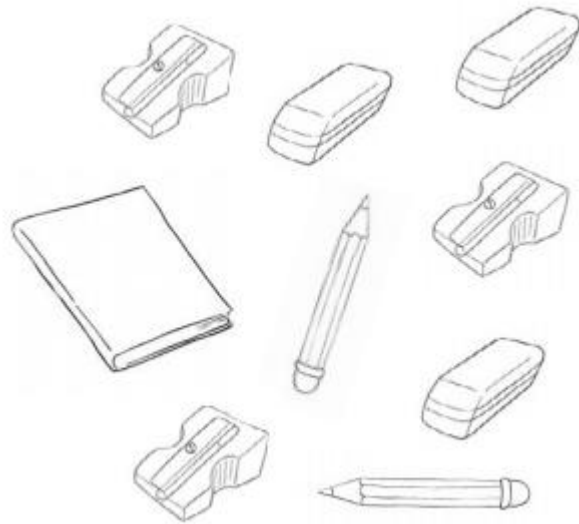
9. Conta e regista.

Quantos  ?

Quantos  ?

Quantos  ?

Quantas  ?



10. Escreve nos  o número de elementos de cada conjunto.

