Nome: _____ Data: ____ / _____ / _____

Sequências e regularidades

1. Continua as sequências e desenha a peça que pensas ser a vigésima da sequência.

Sequência	20.ª peça
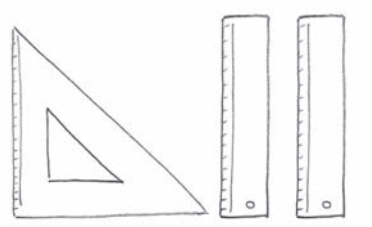	
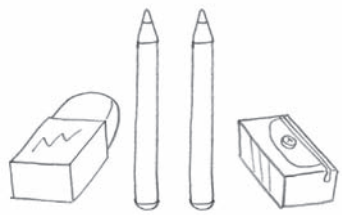	

2. Continua as sequências (para a esquerda) e desenha a peça que pensas ser a décima quinta.

15.ª peça	Sequência
	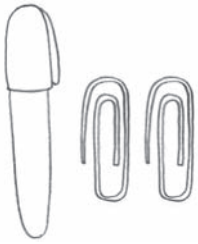
	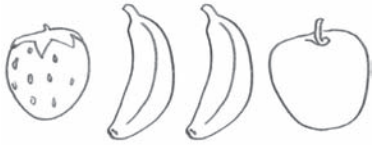

- Desenha no teu caderno outras sequências e partilha-as com os teus colegas.

Material fotocopiável © Santillana-Constância