

NOME: _____ DATA: _____

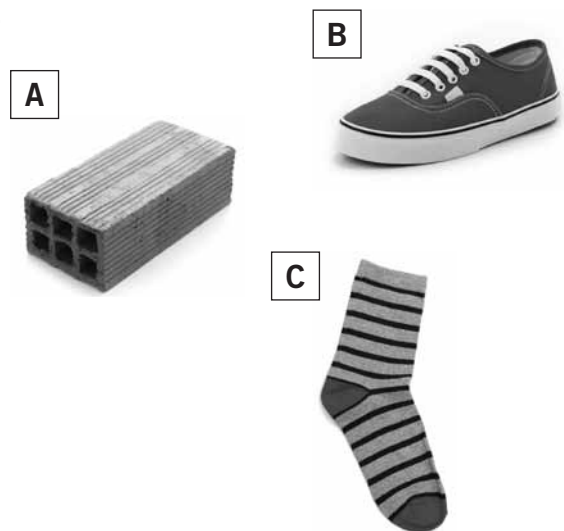
MASSA — MEDIDA

1 Observa os objetos e responde às questões.


a) Qual o objeto:

- mais pesado? _____
- mais leve? _____

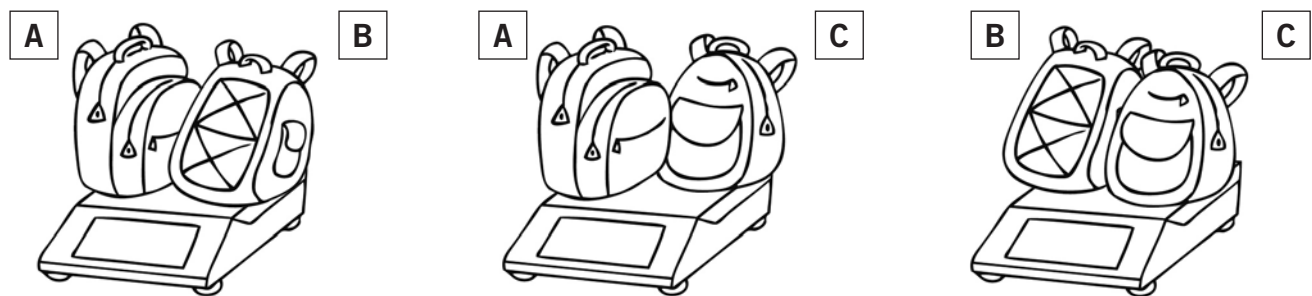
b) Que instrumento podes usar para medir o peso de cada objeto?



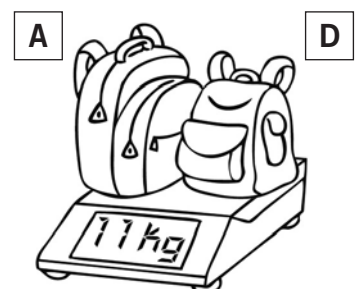
2 Observa os pesos nas balanças.



a) Coloca em cada balança o peso correspondente.



b) Quanto pesa a mochila D?



R.: _____